Nama: ..... Kelas: ..... Tarikh: .....

Praktis Ekstra Bab 2(2.1)

2.1 Teknologi Pembuatan

1. Berikut adalah beberapa kaedah pembuatan.

A	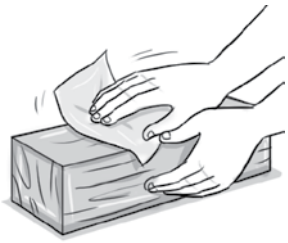
B	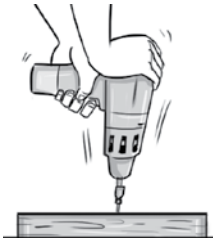
C	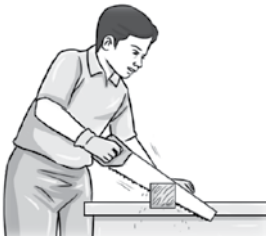
D	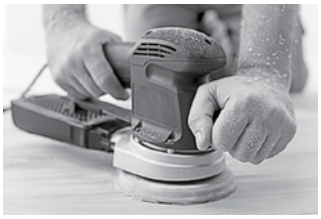

Lengkapkan jadual di bawah dengan menulis **A**, **B**, **C**, dan **D** dalam ruang disediakan. TP 1

Kaedah konvensional	Kaedah moden

© Penerbitan Pelangi Sdn. Bhd.